مملكة البحرين
مدرسة النور العالمية
قسم العلوم
نشاط للصف الثاني الإبتدائي

أكتب الكلمات الأتية واحفظها جيدا

مخلوقات حية	غير حية
.....	.....
.....	.....
.....	.....
.....	.....
.....	.....
.....	.....
.....	.....
.....	.....
.....	.....
.....	.....
.....	.....

إلصق صور لمخلوقات حية وأشياء غير حية

الاسم:..... التاريخ:.....

نشاط علوم

الصف:.....

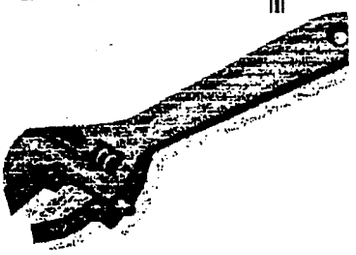

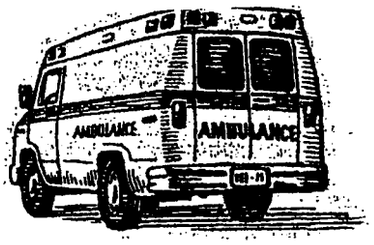

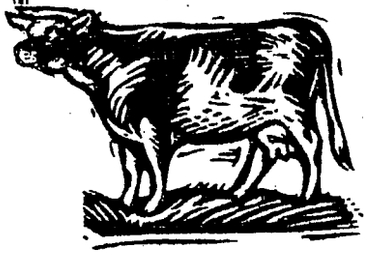

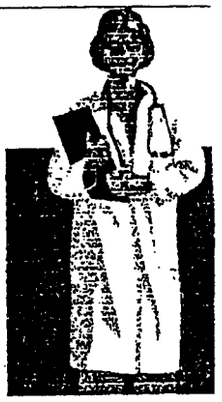

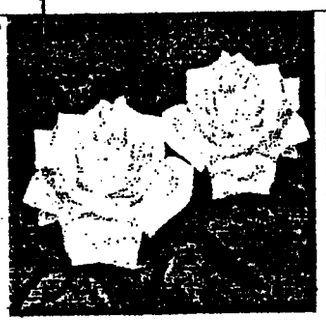

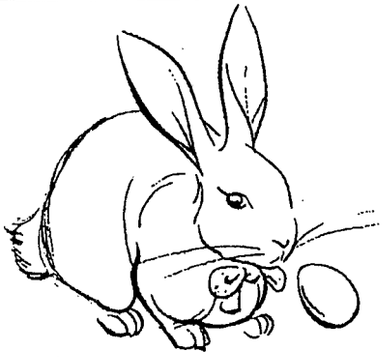

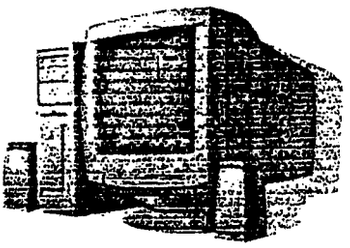

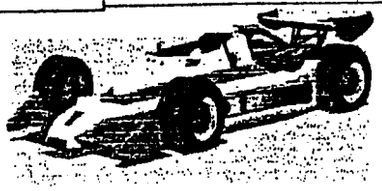

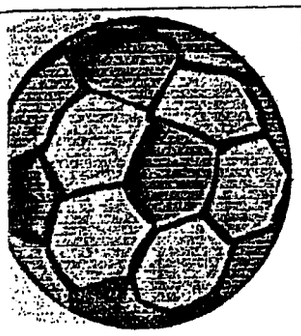

ضع علامة صح √ أمام الشيء الحي و علامة خطأ X أمام الشيء الغير حي فيما يلي:

ولي الأمر:..... التوقيع:.....

مملكة البحرين
مدرسة النور العالمية
قسم العلوم
نشاط للصف الثاني

إدرس الكلمات الاتية جيدا واكتبها

غـــــذاء	مـــــاء	هـــــواء	تنمو	تتغير

م.س.ع

نبـــــات	حيـــــوان	ضوء الشمـــس	قلـــــيلة	كبيرة

م. س. ع

مملكة البحرين
مدرسة النور العالمية
قسم العلوم

النباتات وأجزاؤها

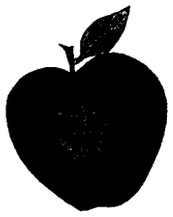

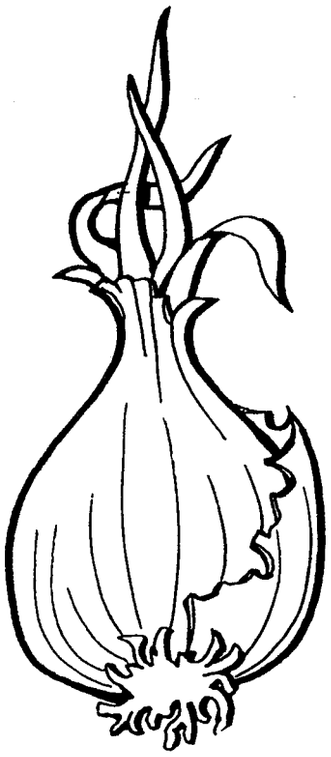

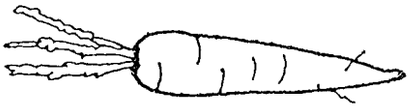

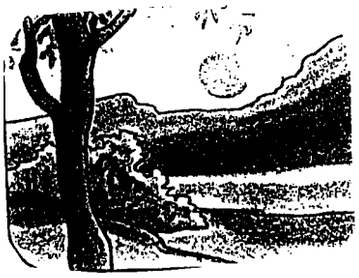

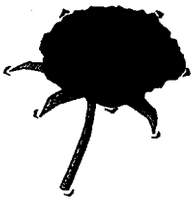

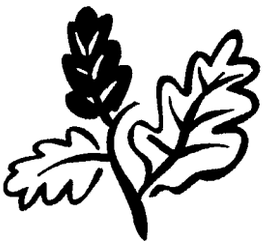

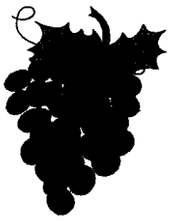

اكتب أجزاء النبات على الرسم

مملكة البحرين
مدرسة النور العالمية
قسم العلوم

وظائف أجزاء النبات

أوصل العضو بالوظيفة المناسبة

الجذور	تحمل الأوراق
الأوراق	تصنع الغذاء
الســاق	تثبت النبات

.....

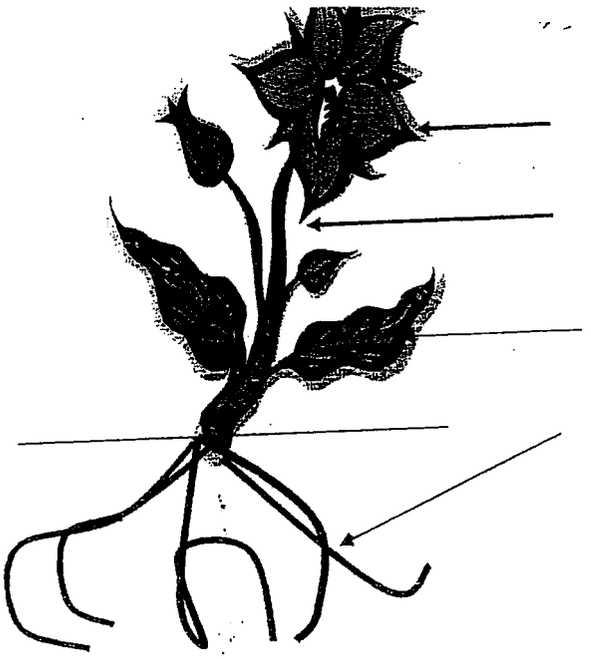

أكتب أجزاء النبات على الصورة

م. س. ع

أوصل أسماء أجزاء النبات التالية مع الصورة المناسبة

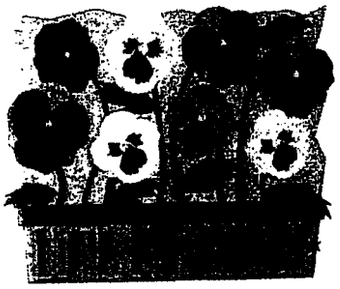

الساق

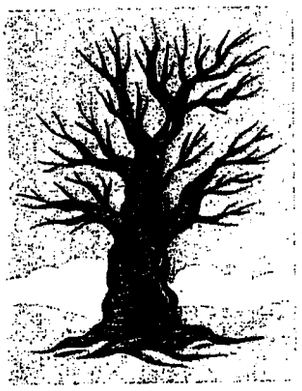

الأوراق

الأزهار

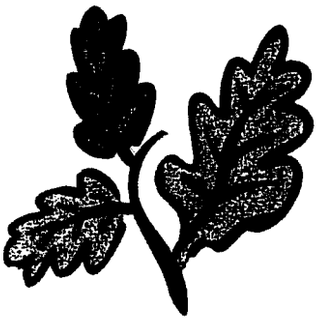

الجذور

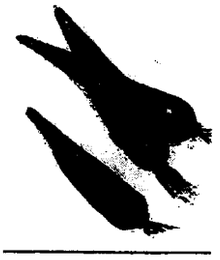

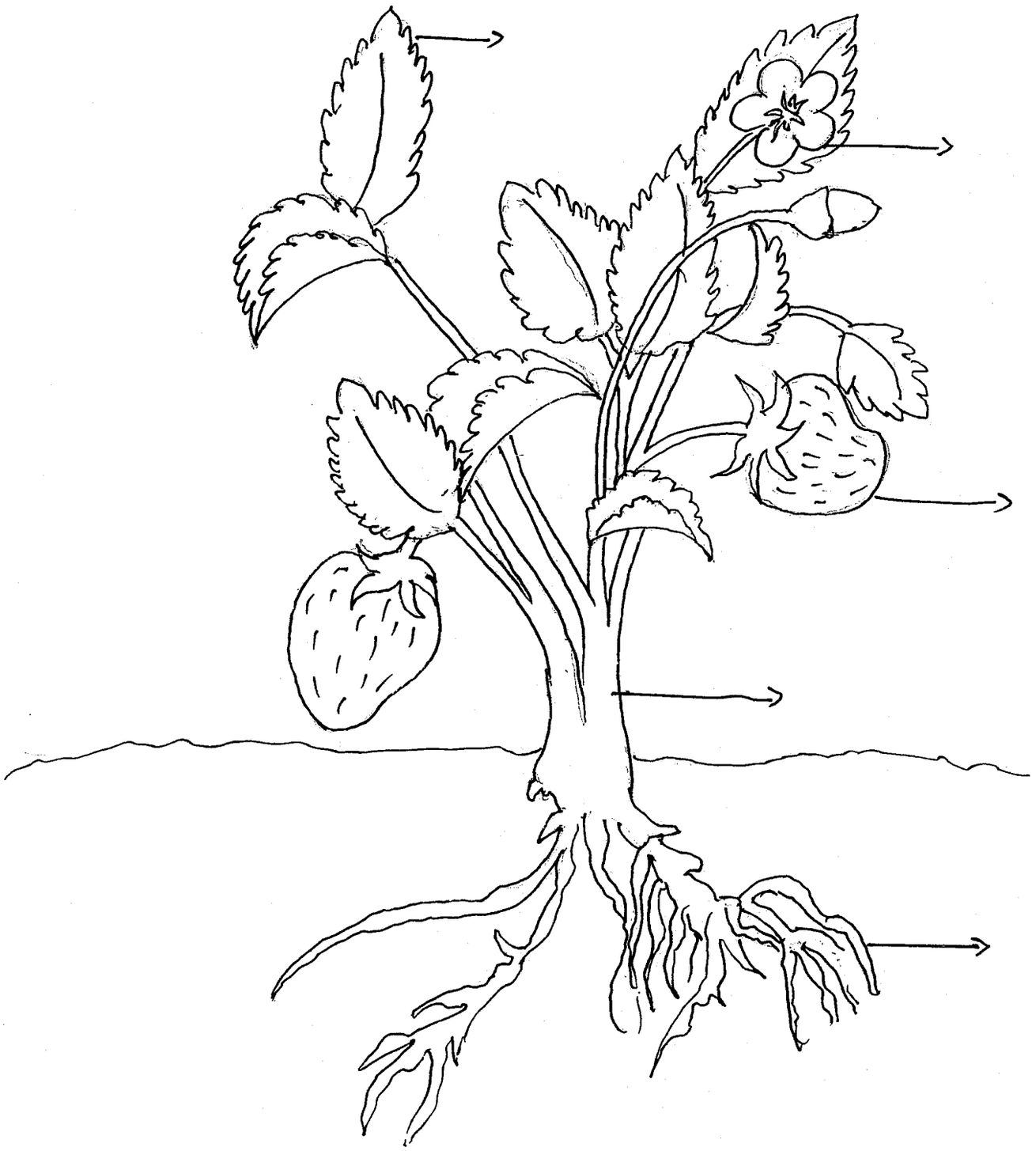

لون الرسم وأكتب
أجزاء النبات على الرسم

مراقبة معلمة

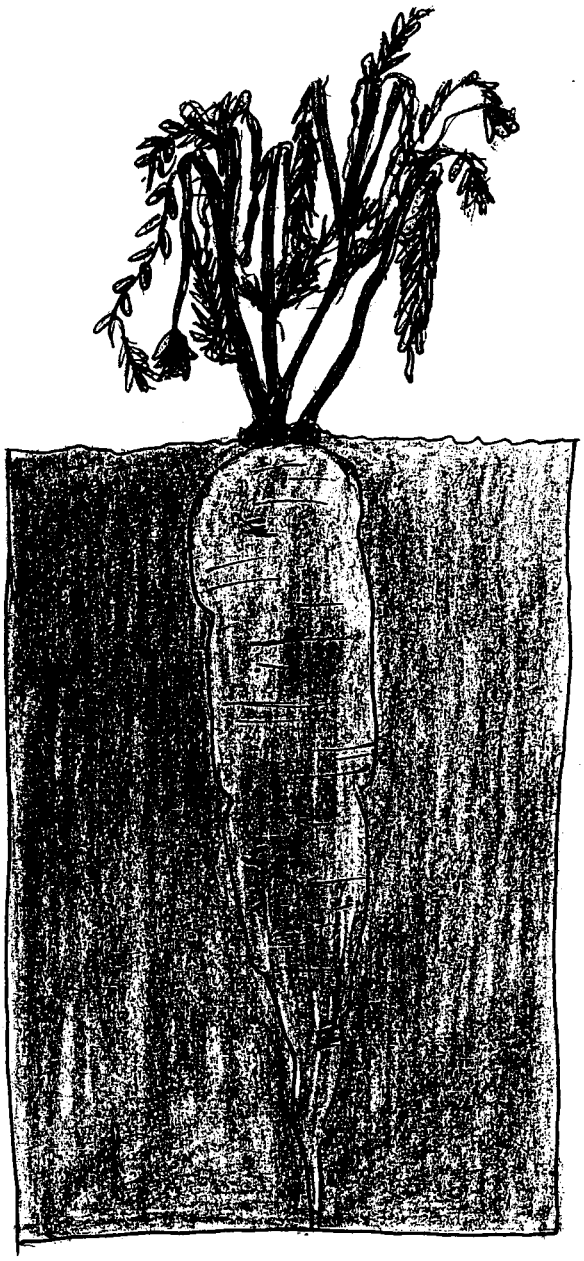

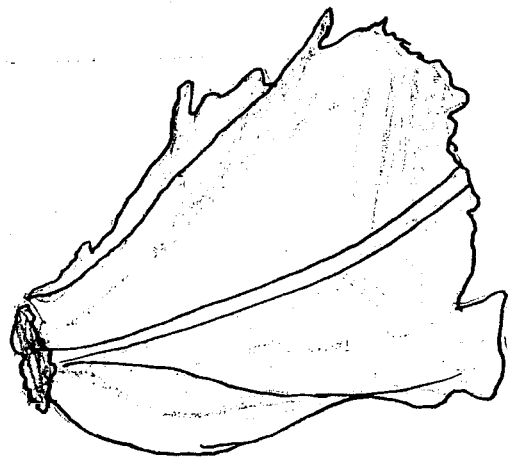

أكتب إسم الجزء الذي
يؤكل من النبات

(أوراق - جذر) .....

(ساق - جذر) ....

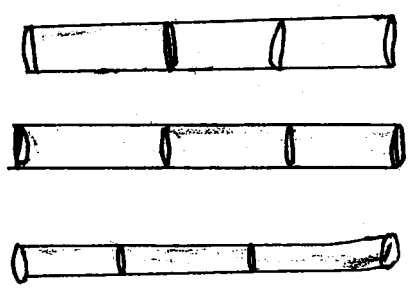

(ساق - أوراق)

.....

١ وصل اللغة المناسبة
بالرسم المناسب
ولون الصورة

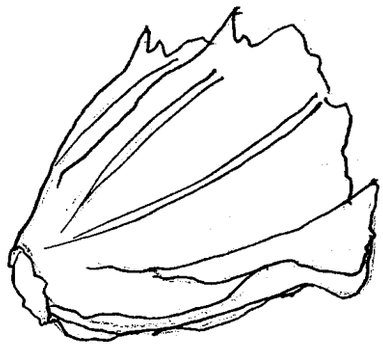

ساق

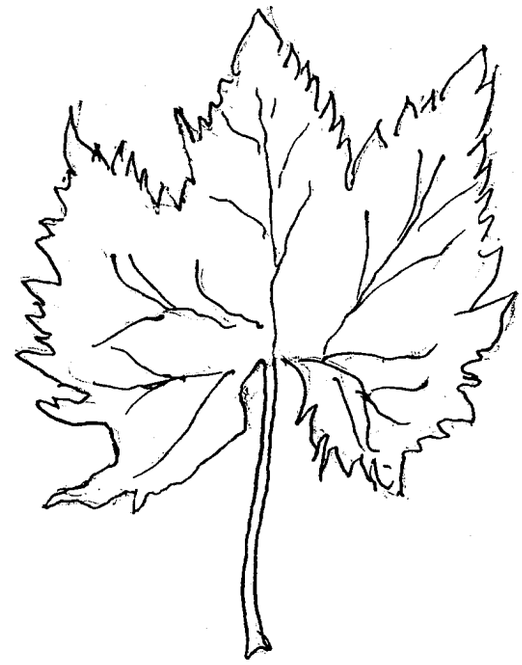

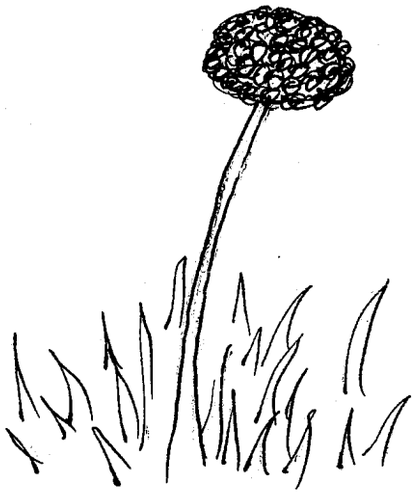

أوراق

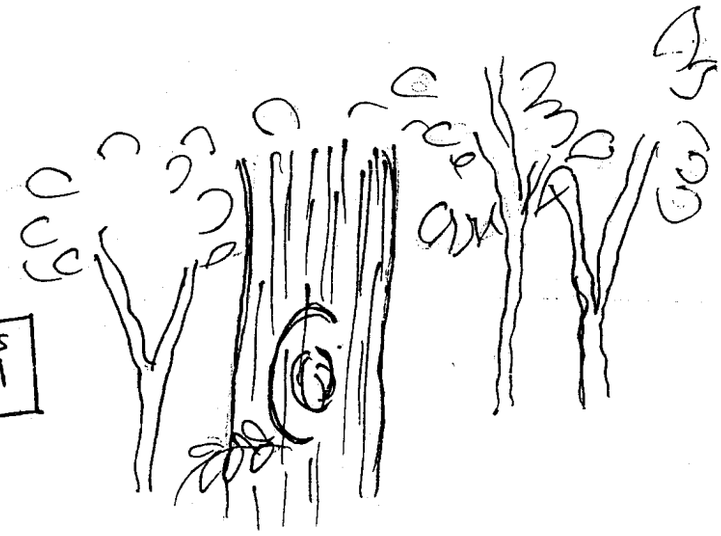

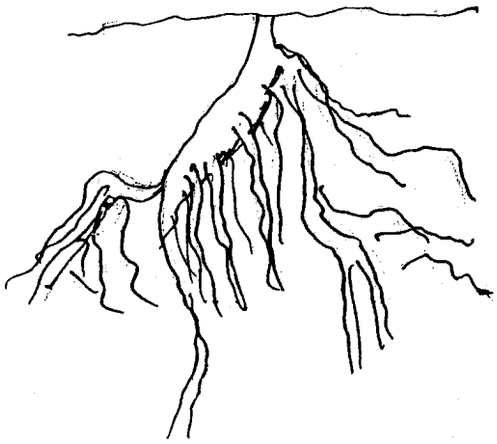

جذور

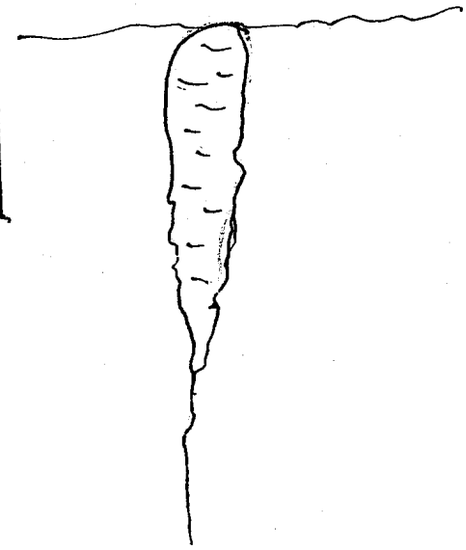

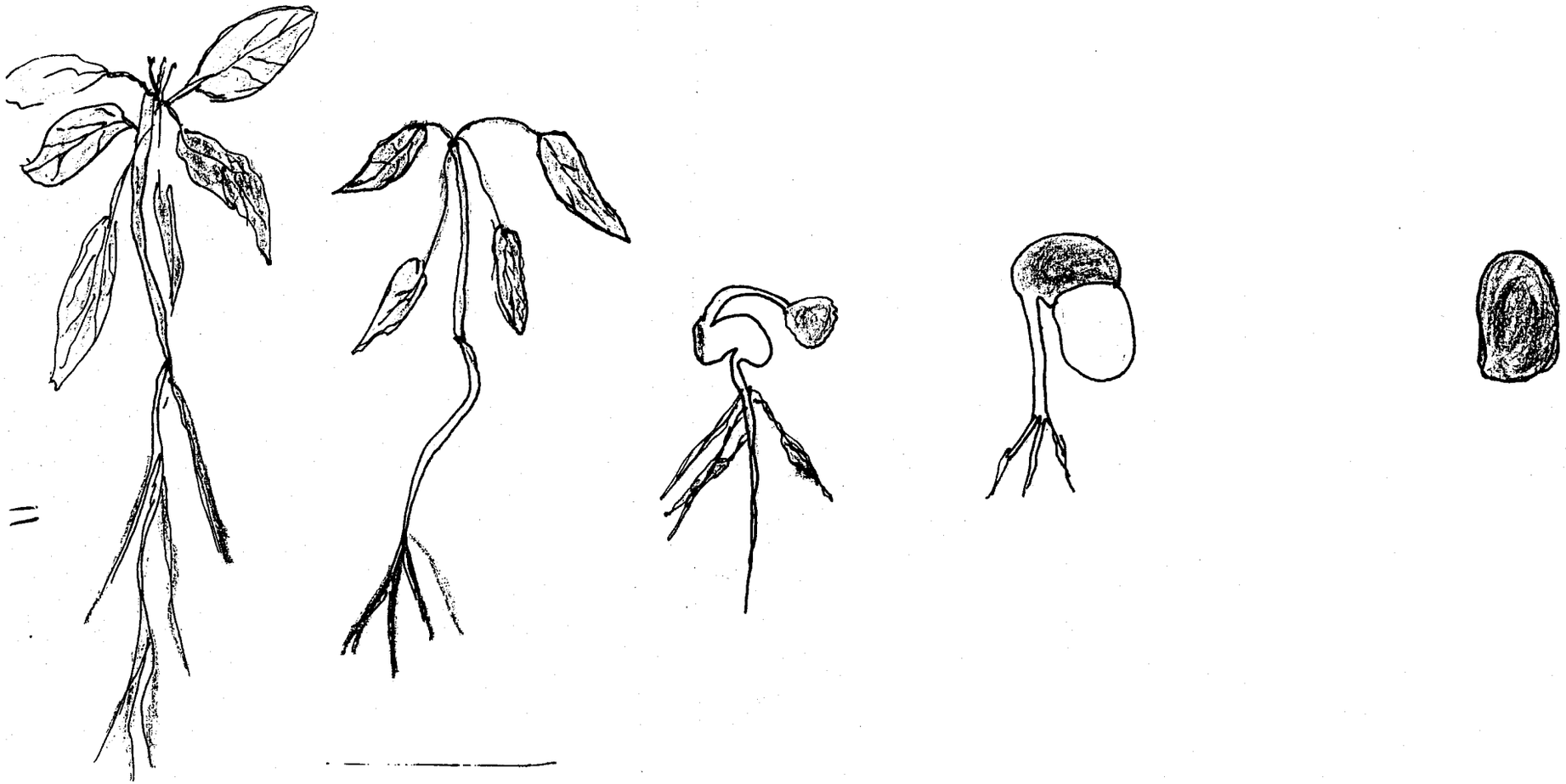

أكتب إسم كل صورة في دورة حياة النبات